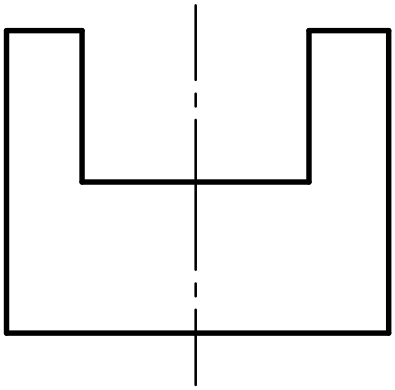

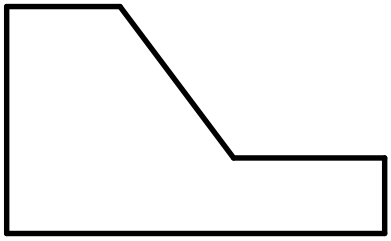

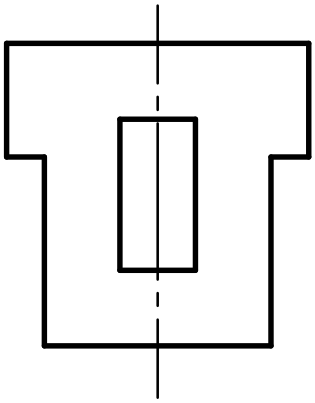

Aufgabe: Gegeben sind drei flache Werkstücke. Bemaße sie normgerecht.

Normgerechtes Konstruieren		Bemaßung	Nr.
AB 243 - 12	Datum:	Name:	Kl.

SOLID EDGE ACADEMIC COPY